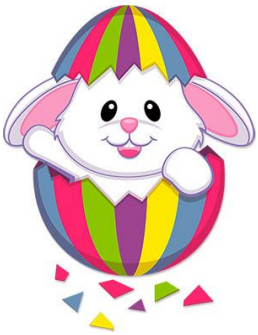

Escola: _____

Turma:___ ano Professor/a:_____

Estudante: _____

Atividade de Páscoa –

1-

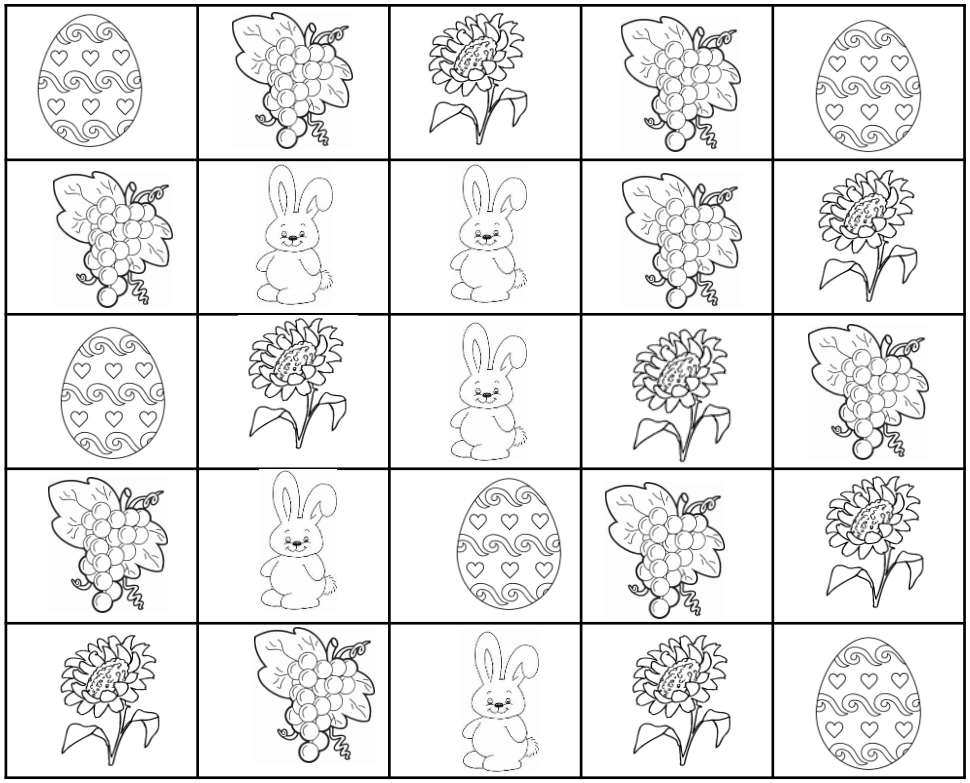

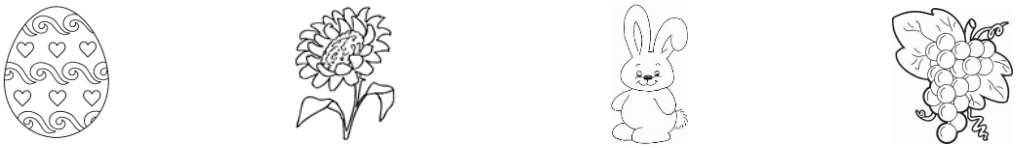

Conte os elementos e registre as quantidades nos quadrinhos.

2- Qual símbolo tem em MAIOR quantidade? Registre escrevendo o nome.

www.onovoprofessor.com.br